MEDIDAS DE LONGITUD

INSTRUMENTOS DE MEDIDA

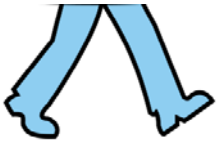

pasos

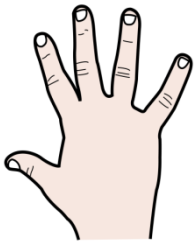

palmo

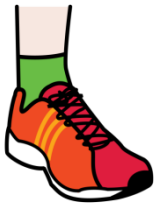

pie

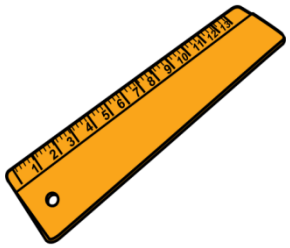

regla

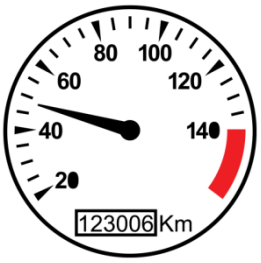

cuentakilómetros

Mide con los instrumentos de medida indicados y anota los resultados.

CON 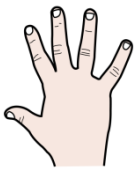 .....

- Mi 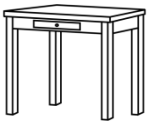 ..... mide ☐ palmos.
- Mi 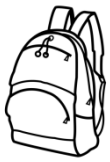 ..... mide ☐ palmos.

- Mi 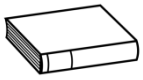 ..... mide ☐ palmos.
- Mi 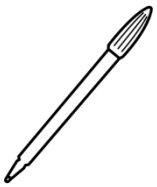 ..... mide ☐ palmos.
- Mi 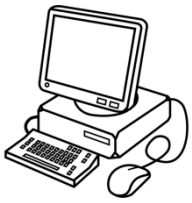 ..... mide ☐ palmos.

CON 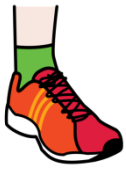 .....

- Mi 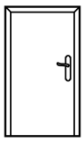 ..... mide ☐ pies
- Mi 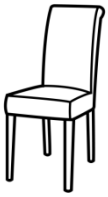 ..... mide ☐ pies
- Mi 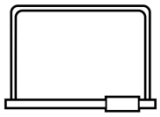 ..... mide ☐ pies

CON 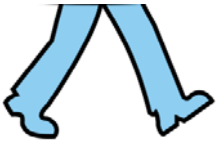 .....

- Mi 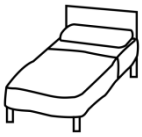 ..... mide ☐ pasos.
- Mi 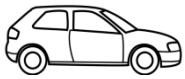 ..... mide ☐ pasos.

PINTA TODOS LOS OBJETOS QUE MIDAN MENOS QUE

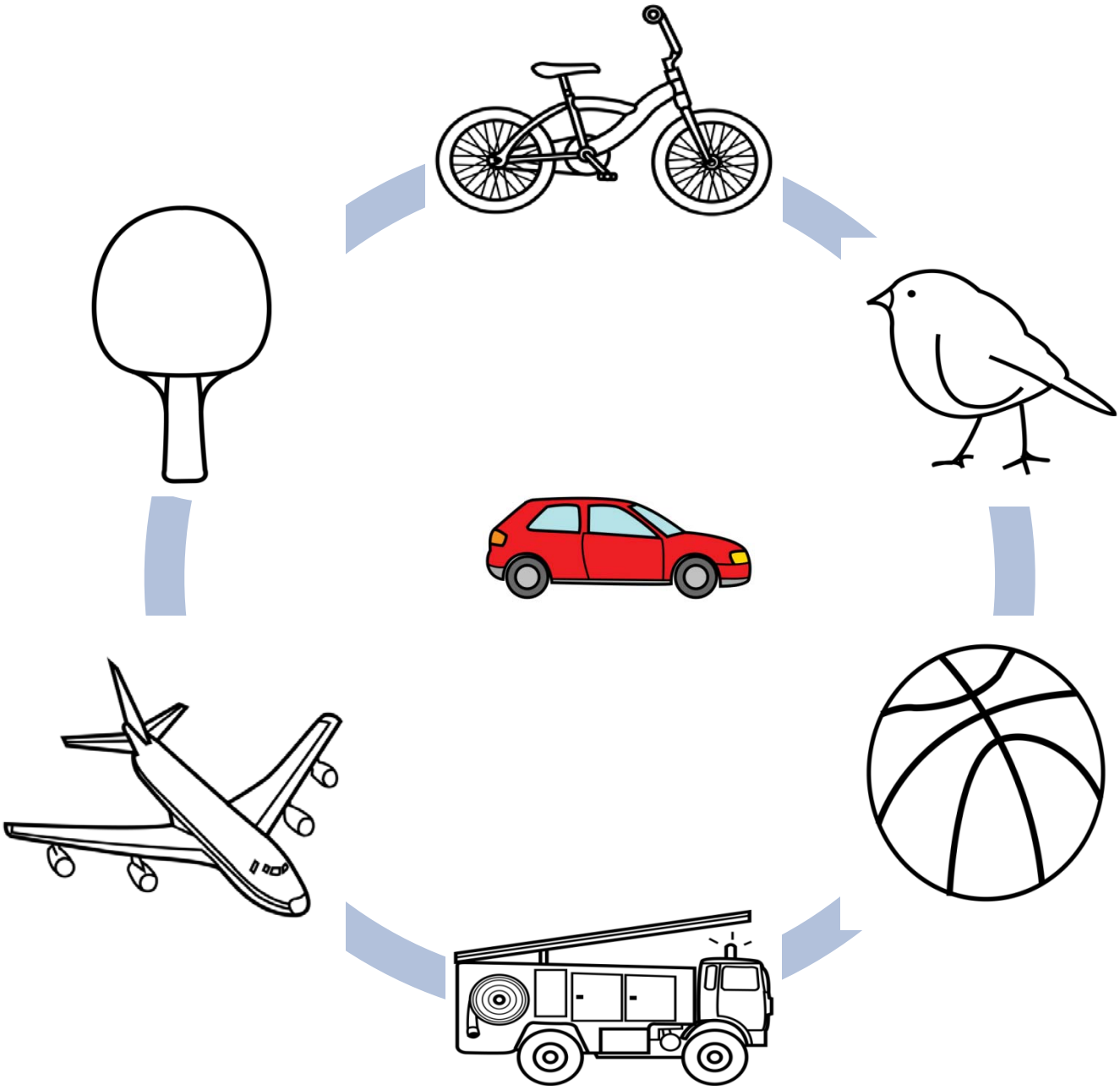

Anota aquí los objetos que has pintado

.....

.....

PINTA TODOS LOS OBJETOS QUE MIDAN MÁS QUE

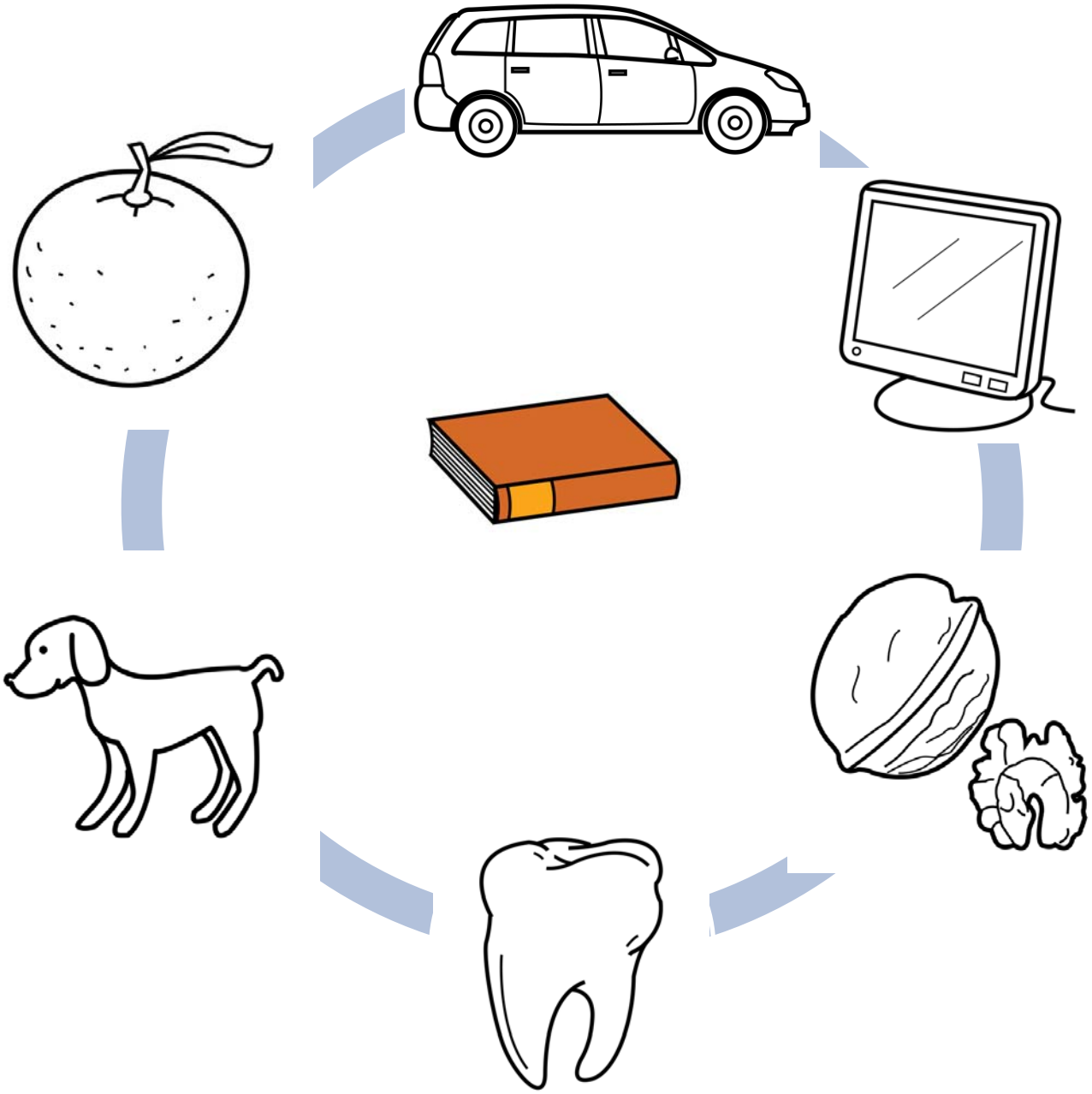

Anota aquí los objetos que has pintado

.....

.....

MEDIDAS DE LONGITUD EL KILÓMETRO

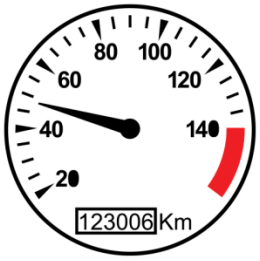

Con el cuentakilómetros medimos los KILÓMETROS, se escribe Km y son distancias muy largas.

Para poder recorrer muchos Kilómetros necesitamos utilizar medios de transporte.

- Con la 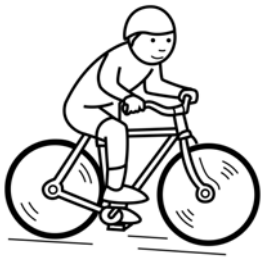 ..... recorro pocos Km.

- Con el 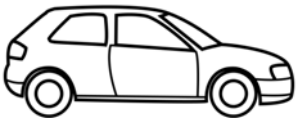 ..... recorro muchos Km.

- Con el 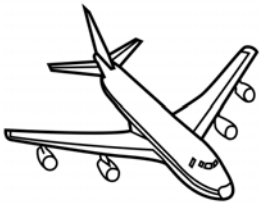 ..... recorro muchísimos Km.

Pinta el medio de transporte que utilizarías para ir a:

EL COLEGIO

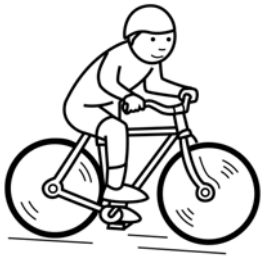
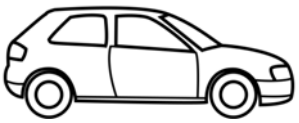
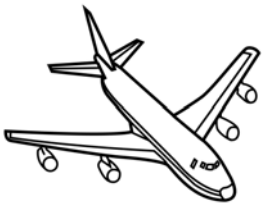

CASA DE LOS ABUELOS

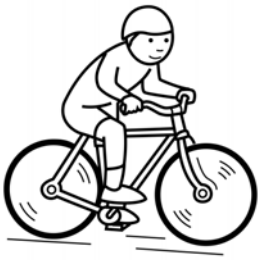
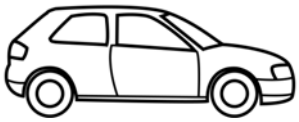
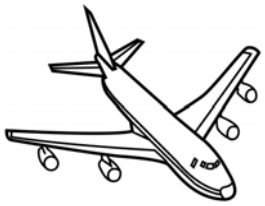

UN PASEO POR EL PARQUE

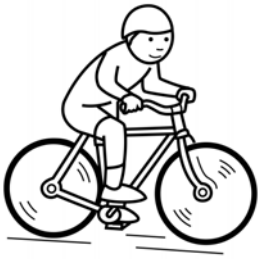
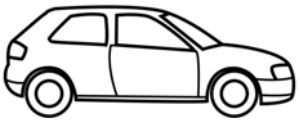
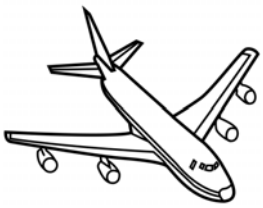

DISNEYLAND PARIS

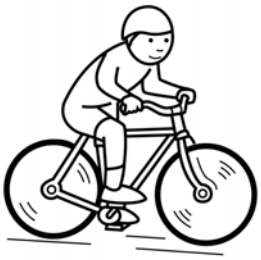
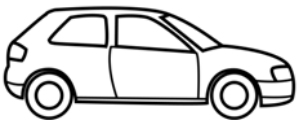
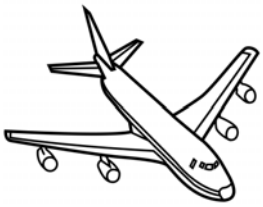

LA PLAYA

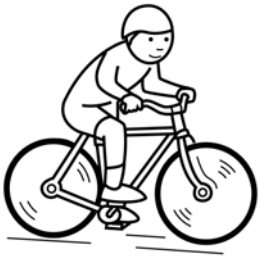
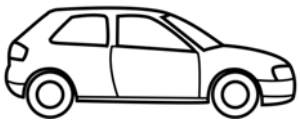
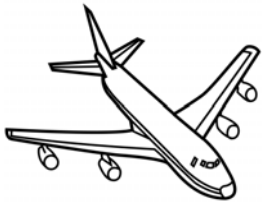